FOS PP Kl 3E 27.04.2020 r.

**Temat: Nowalijki.**



Zaznacz w tabelce, co trzeba posiać albo posadzić, żeby wyrosła nowalijka.

| | nasiona | cebula | sadzonka |
|---|---|---|---|
| 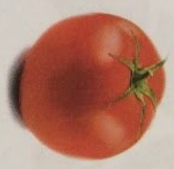 | | | |
| 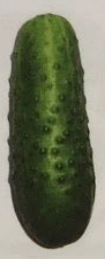 | | | |
| 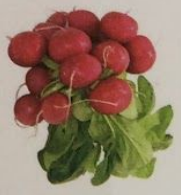 | | | |
| 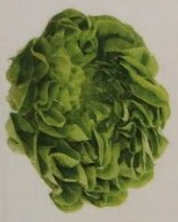 | | | |
| 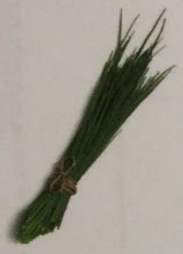 | | | |

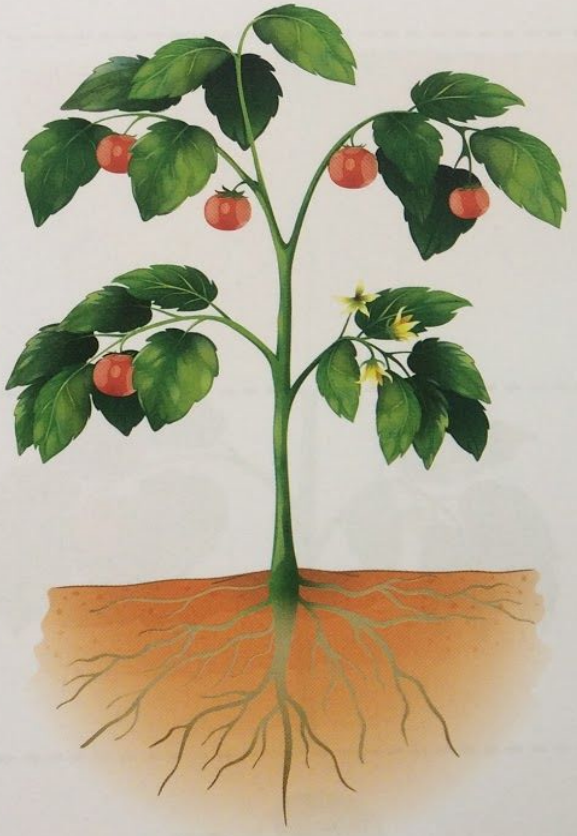

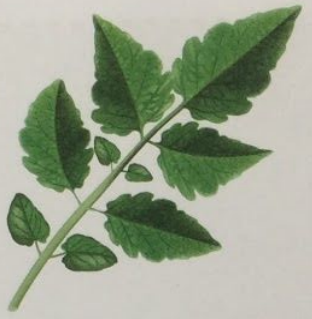

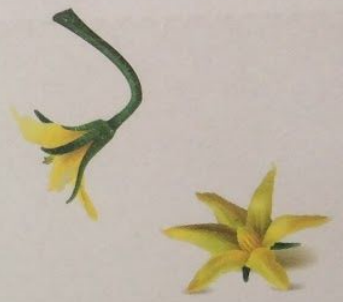

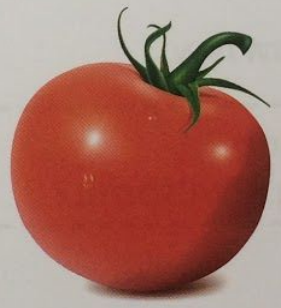

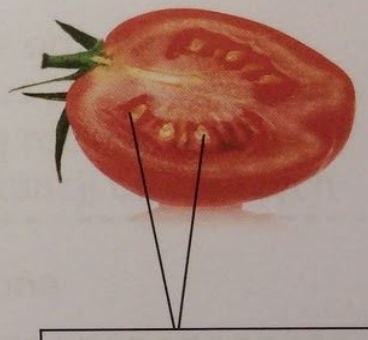

Nazwij części rośliny. Wytnij etykiety, dopasuj i wklej.

| | | | | | |
|---|---|---|---|---|---|
| | nasiona | owoc | kwiaty | roślina | liść |

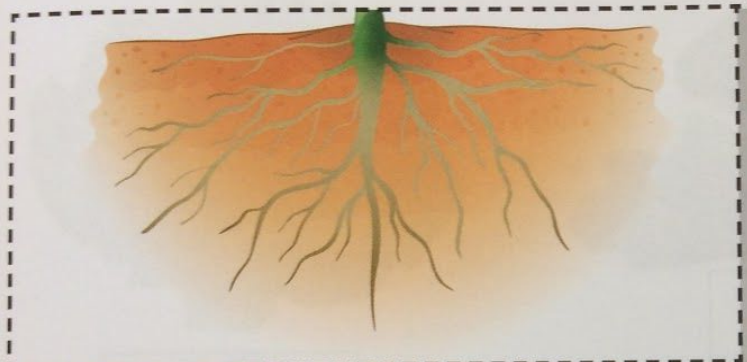

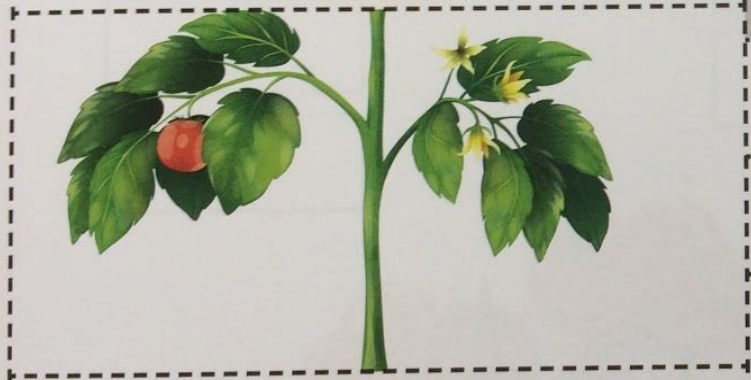

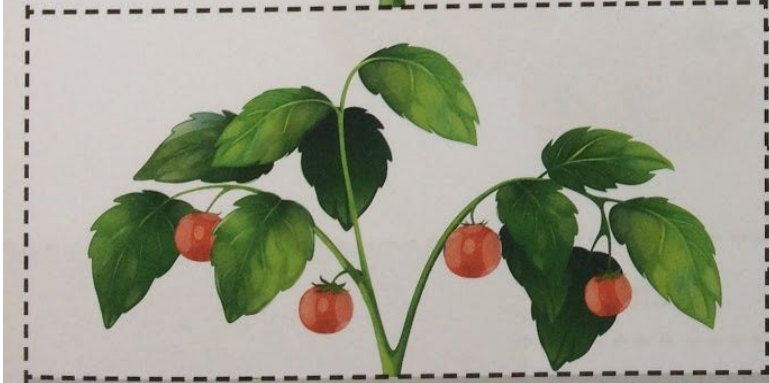

Rozetnij kartę, ułóż rysunek. Zaznacz części rośliny, dopasuj do nich etykiety i zdania.

służy do rozmnażania

wytwarza substancje odżywcze

podtrzymuje całą roślinę
i umożliwia przepływ substancji odżywczych

chroni nasiona

utrzymuje roślinę w ziemi
i pobiera wodę oraz substancje odżywcze

| kwiat | owoc | łodyga | korzeń | liść |
|---|---|---|---|---|

Opracowała: Svitlana Pavlenko